uitwerkbijlage

Naam kandidaat _____ Kandidaatnummer _____

1

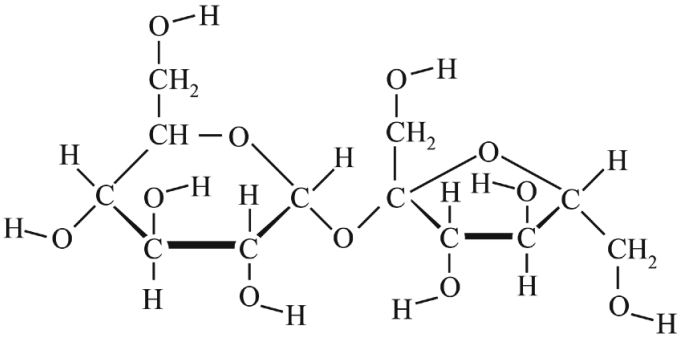

2

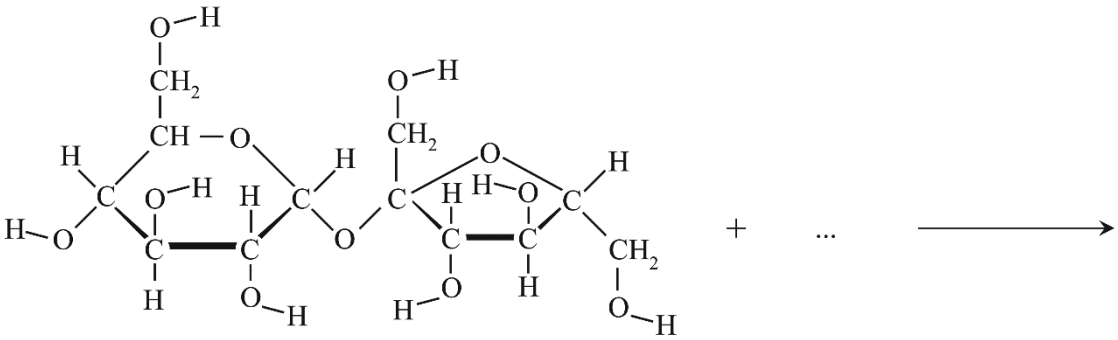

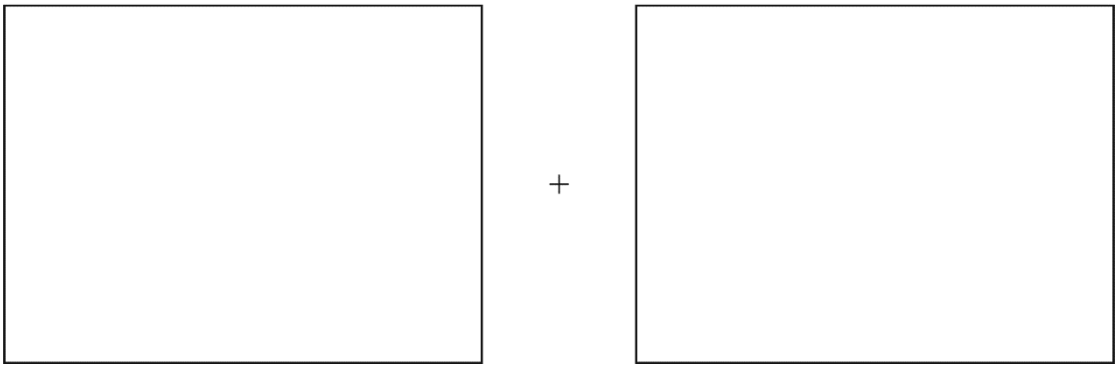

Maak de reactievergelijking van de hydrolyse van sacharose compleet.
- Vul de juiste structuurformule in op de puntjes voor de pijl.
- Teken de juiste structuurformules in de blokken na de pijl.